HOJA Nº 1 DE ACTIVIDADES DEL TEMA 1

1.- ¿En qué se basa el sistema diédrico?

2.- Nombra dos vistas desde donde se pueda saber lo alto que es un objeto.

a)

b)

3.- ¿Por qué crees que el alzado es la vista principal de un objeto?

4.-

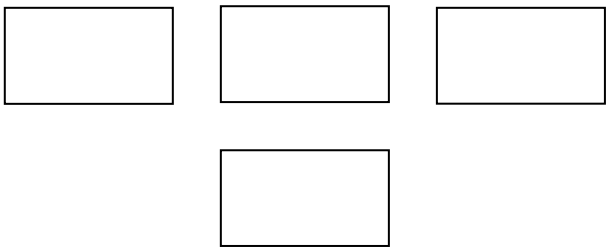

Si obtuviésemos cuatro vistas de una pieza cualquiera, que quedaran colocadas como indican los recuadros siguientes, ¿cuáles serían?

5.- Dibuja las tres vistas de un cubo que tiene 10 cuadrículas de arista:

6.- Dibuja las tres vistas de una caja de zapatos sabiendo que tiene 15 cuadrículas de alzado, 6 de alto y 8 de perfil:

7.- ¿Qué nos ofrece el dibujo en perspectiva?

8.- ¿Cómo se realiza un dibujo en perspectiva caballera?

9.-

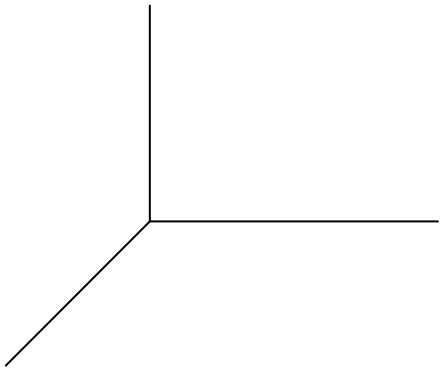

Dibuja un cubo en perspectiva caballera sobre los ejes señalados:

HOJA Nº 2 DE ACTIVIDADES DEL TEMA 1

1.-

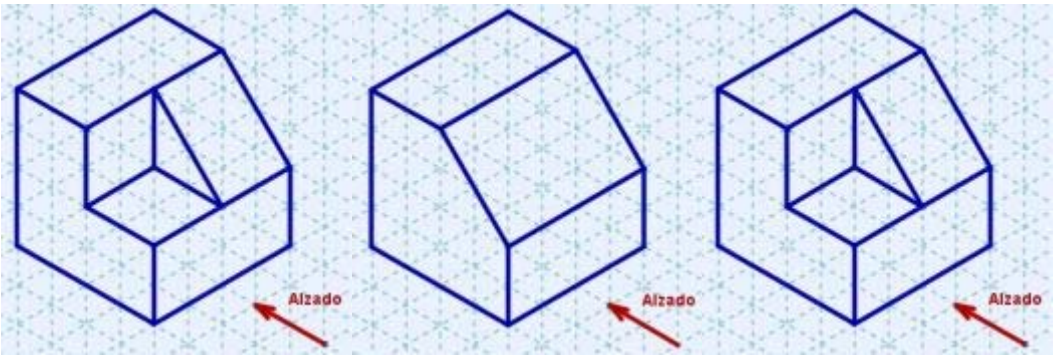

Traza el alzado, planta y perfil de las siguientes piezas:

1 2 3

Nº1

Nº2

Nº3

2.-

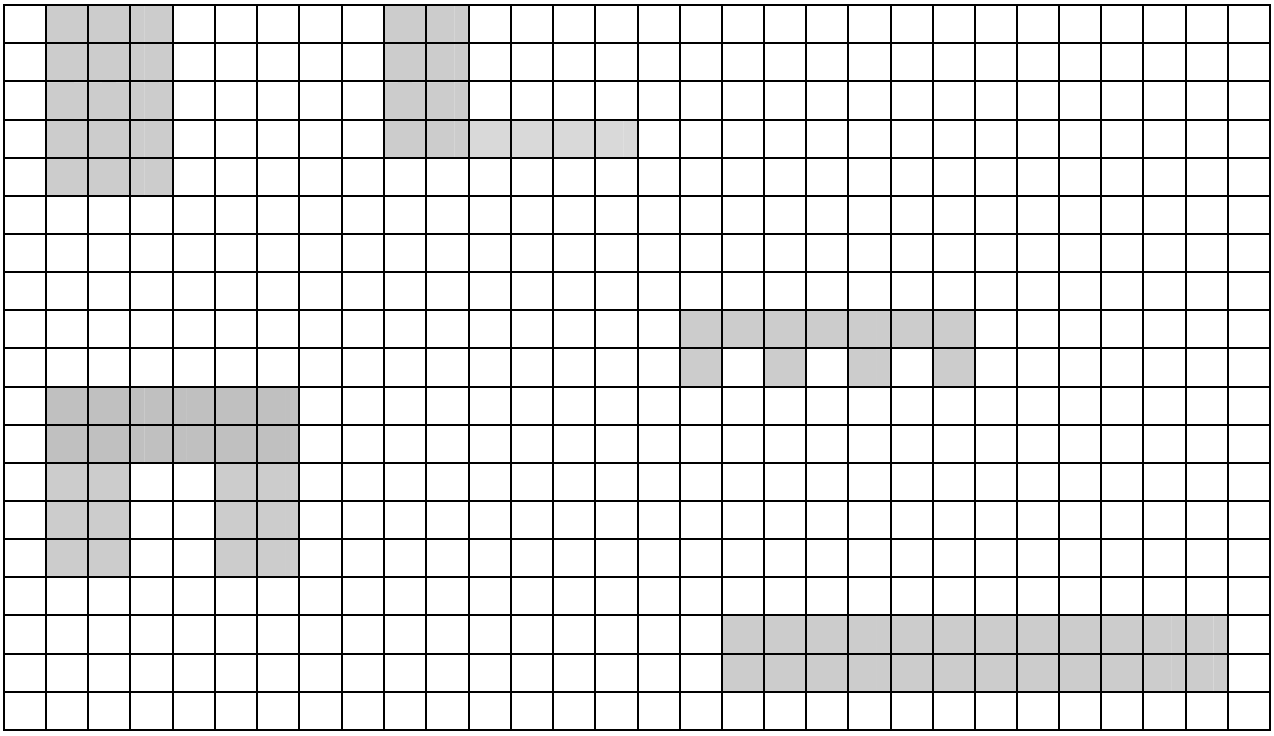

Acota las siguientes vistas tomando cada cuadricula como una unidad: